ANASINIFLARI
4 RAKAMI

Aşağıdaki resimde kaç tane top bulunmakta? Söyleyiniz. Dört rakamlarının yazılı olan çiçeklerin boyamasını yapalım.

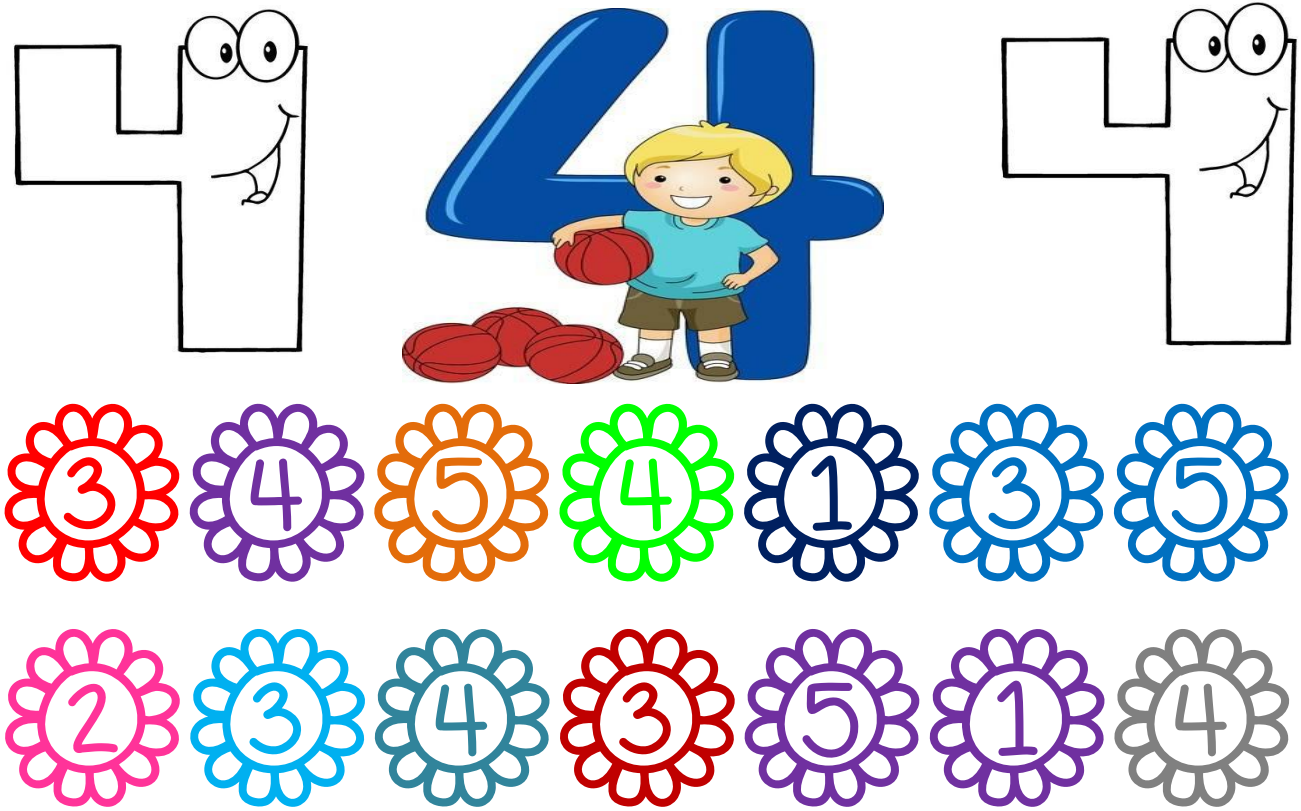

Aşağıdaki çizgisel rakamların yazılışlarının üzerinden geçelim.

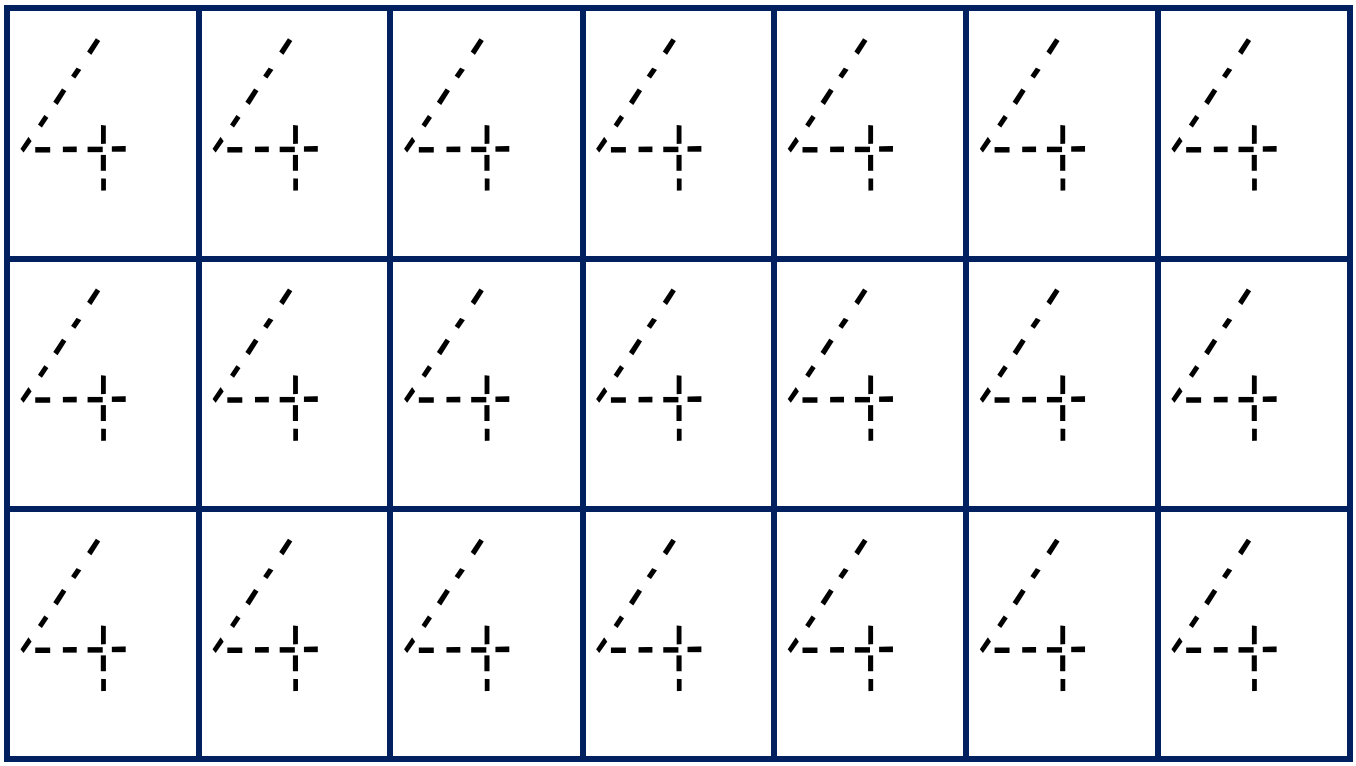